Όνομα: Ημερ.:

Μέτρησε τα έντομα

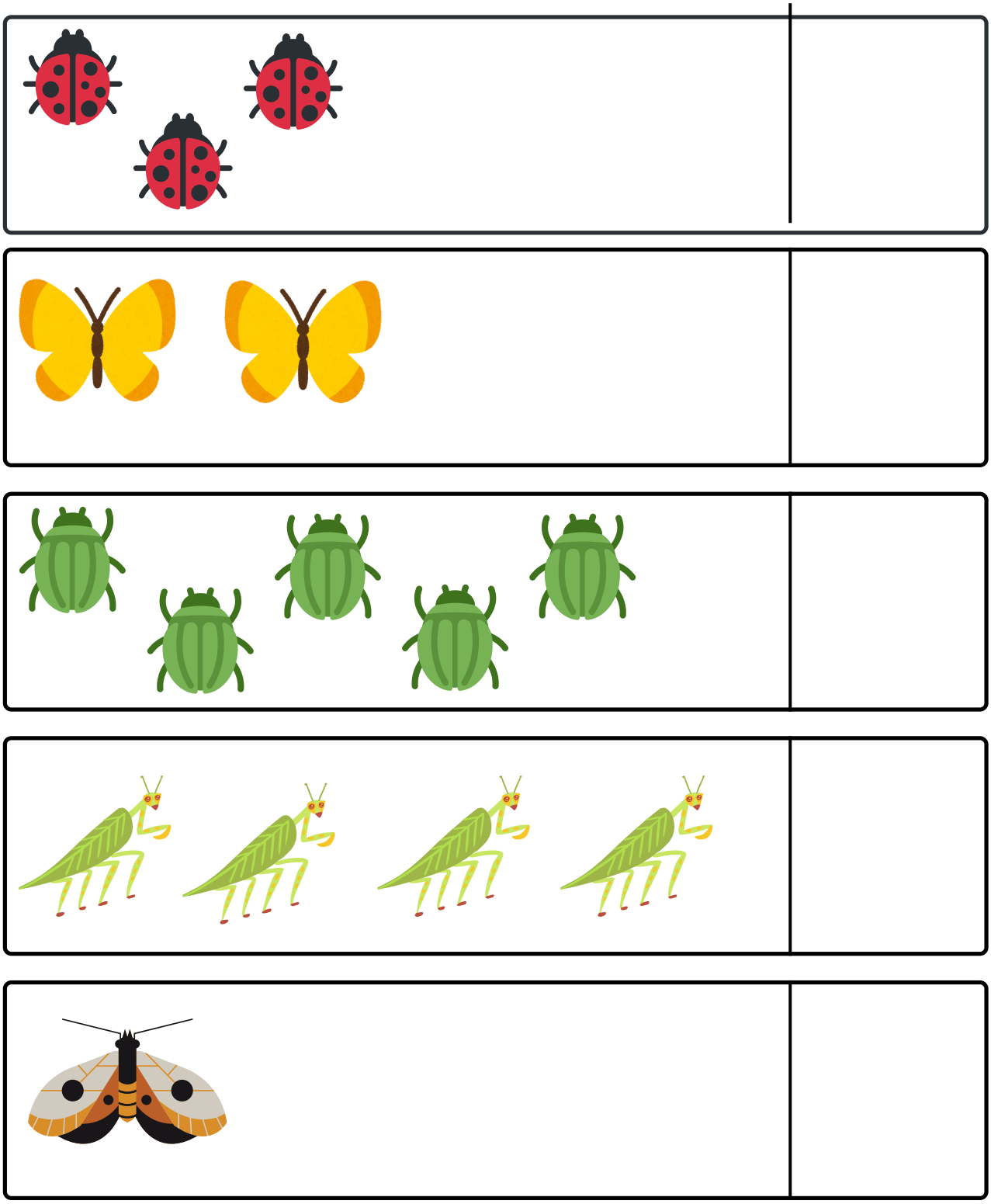

Μέτρησε κάθε ομάδα εντόμων και γράψε τον αριθμό στο κουτί.

Όνομα: Ημερ.:

Λιγότερα -Περισσότερα

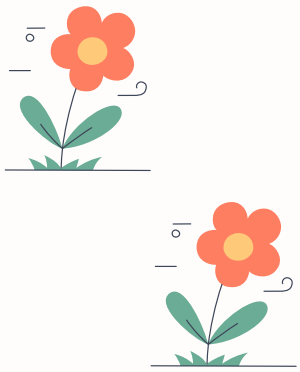

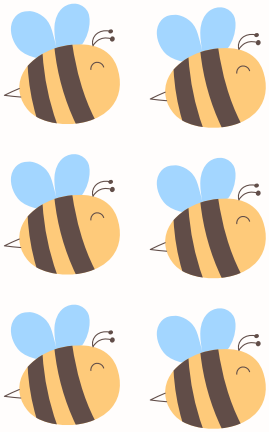

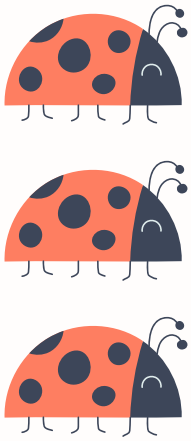

Ζωγράφισε ένα λιγότερο και ένα περισσότερο.

Όνομα: Ημερ.:

Ανοιξιάτικη αντιστοίχιση

Σχεδίασε μια γραμμή για να ενώσεις τον αριθμό με το αντίστοιχο σύνολο των στοιχείων.

1

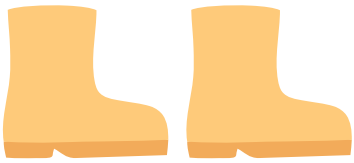

2

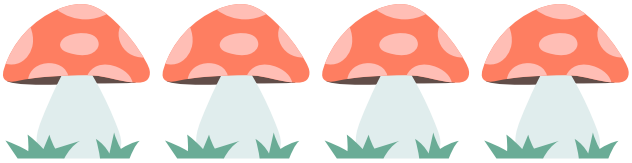

3

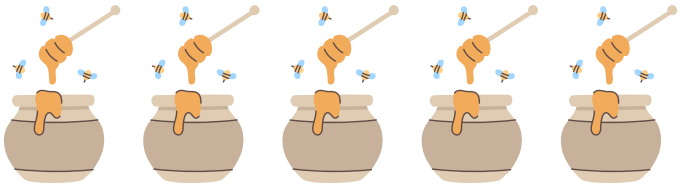

4

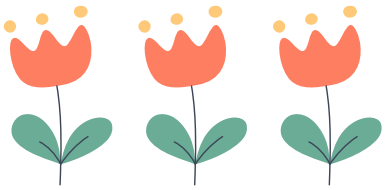

5

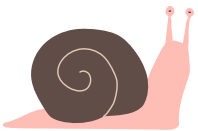

sotiroulazamba.com

Όνομα:

Ημερ.:

Πόσα είναι;

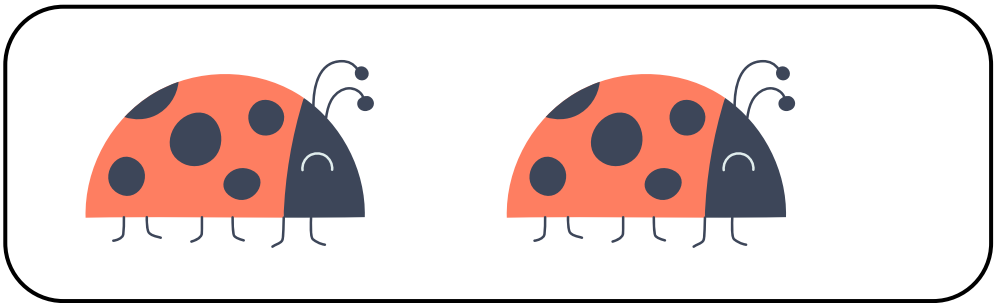

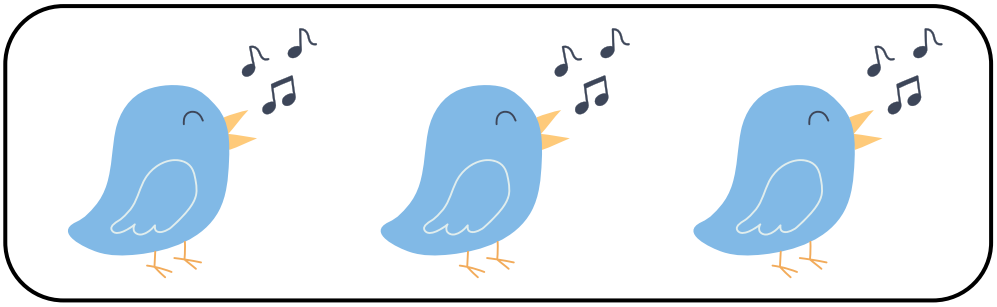

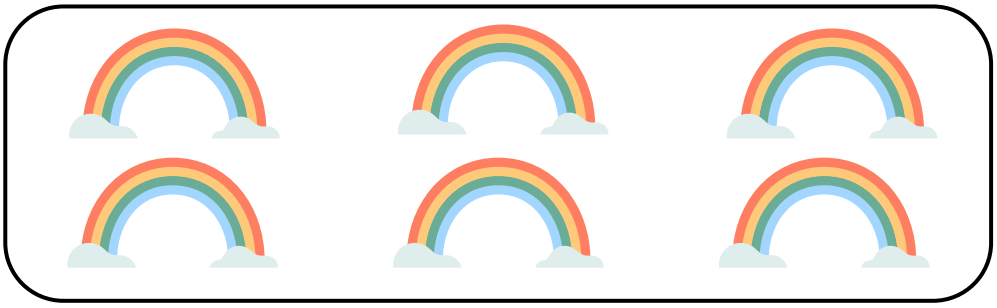

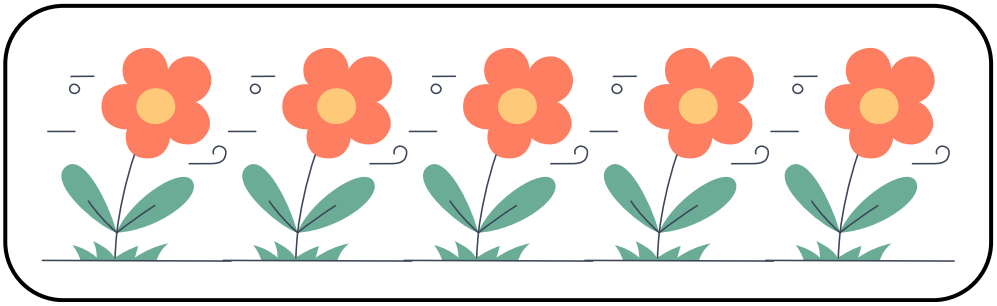

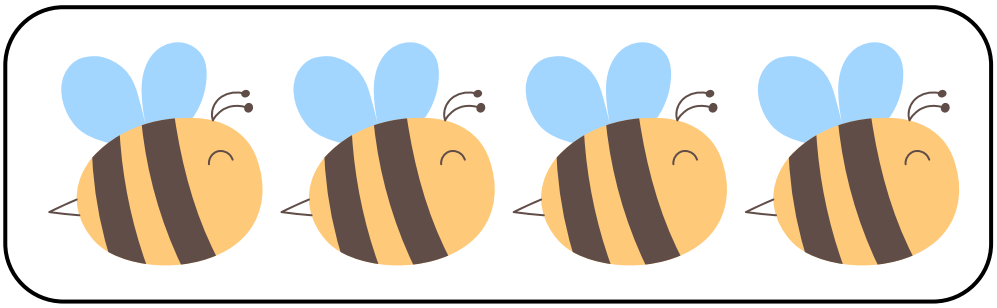

Πόσα στοιχεία μέτρησες σε κάθε ομάδα;

Όνομα:

Ημερ.:

Άνοιξη!

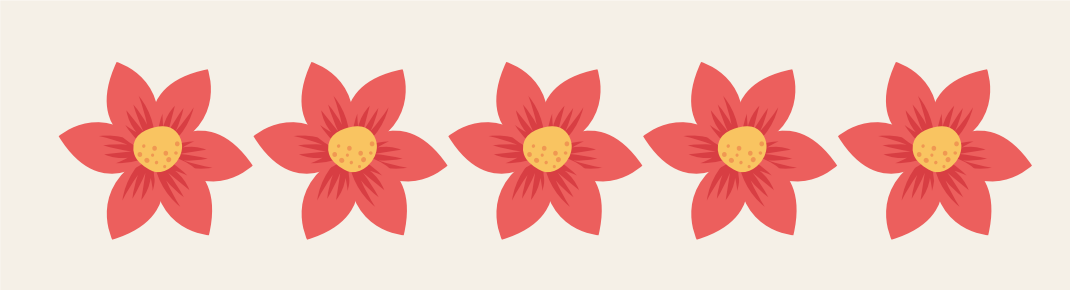

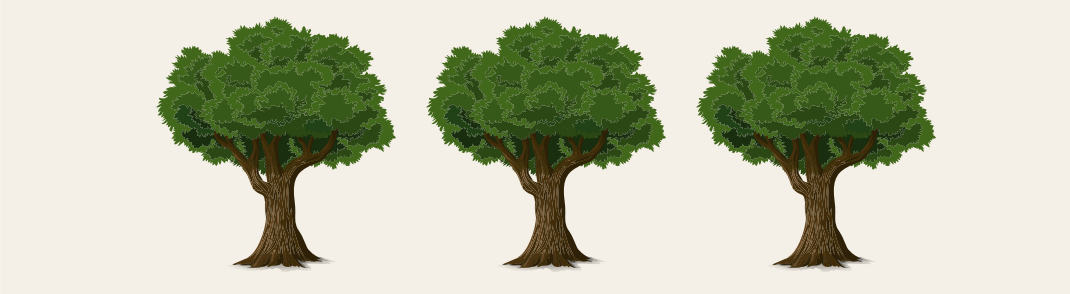

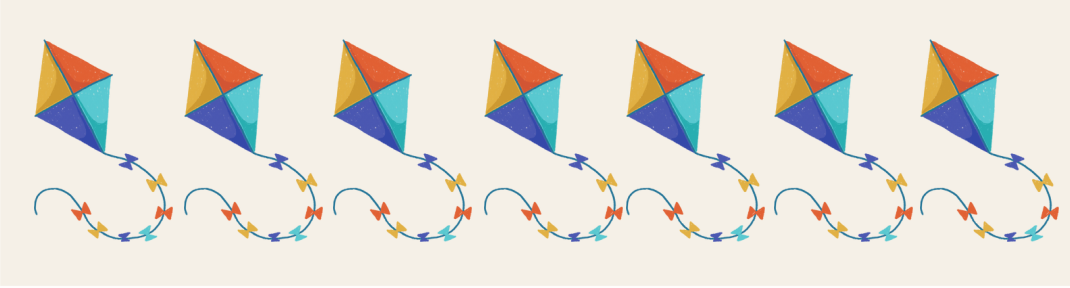

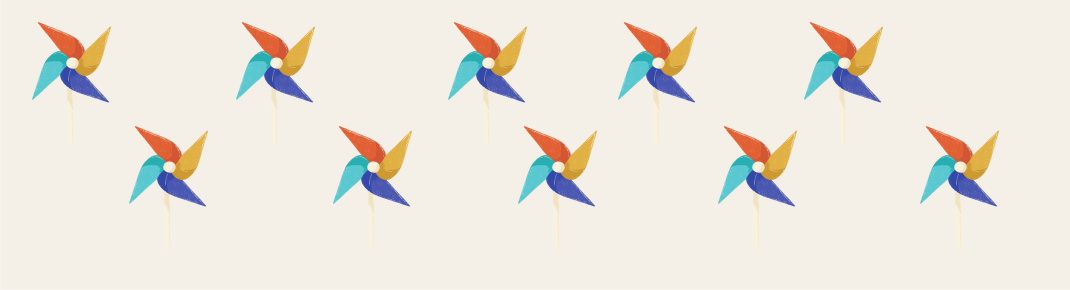

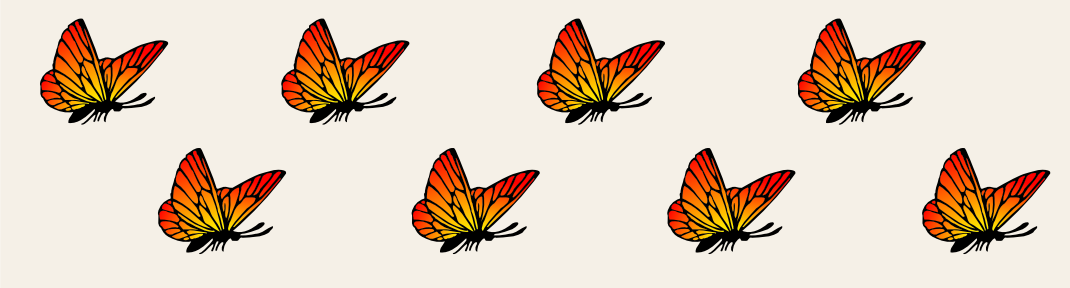

Μέτρησε τα αντικείμενα που βλέπεις την άνοιξη.
Γράψε τον αριθμό στο κουτάκι.

sotiroulazamba.com

Όνομα:

Ημερ.:

Ανοιξιάτικες μετρήσεις

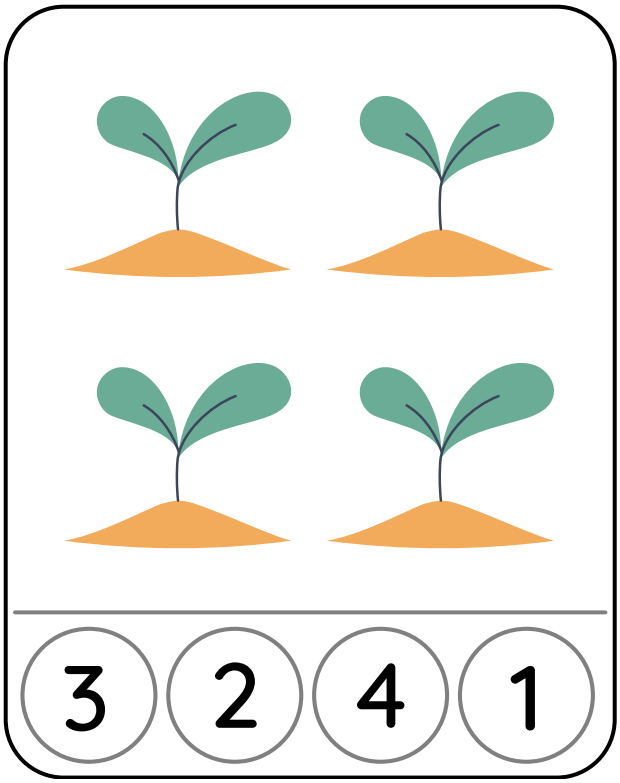

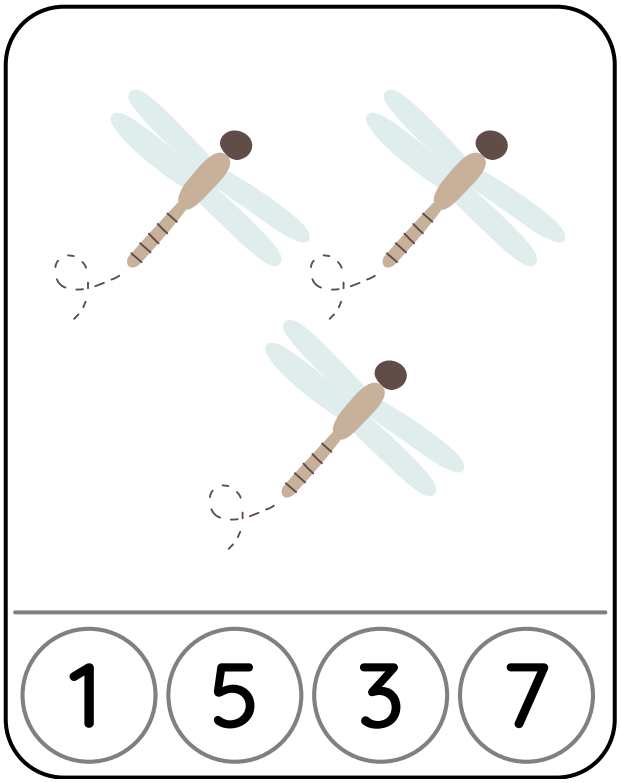

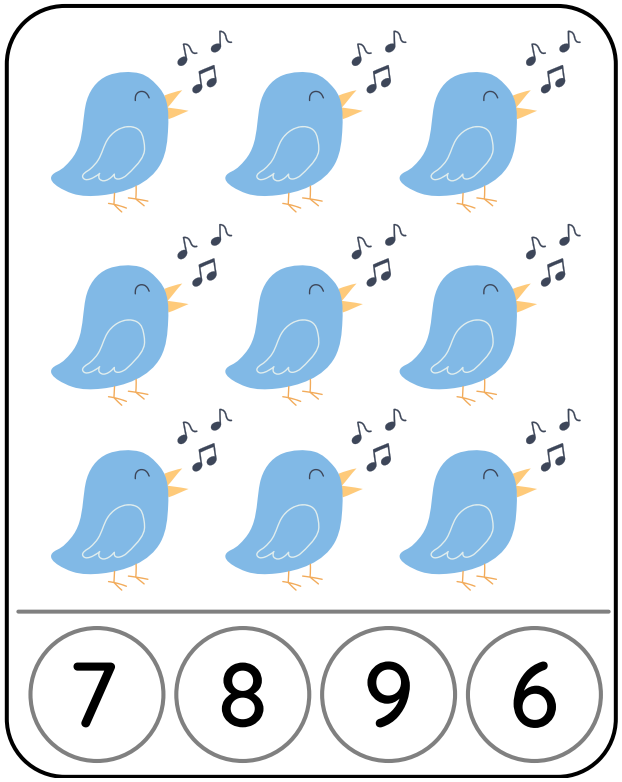

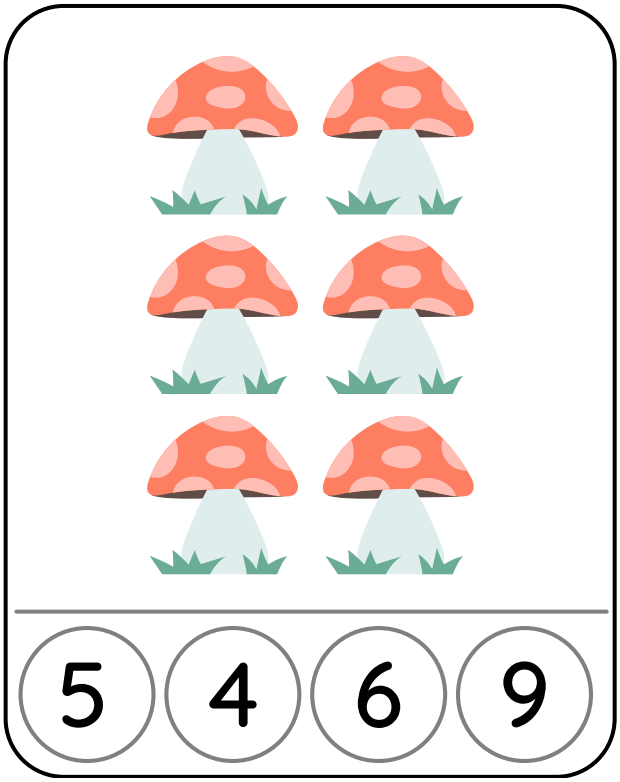

Πόσα στοιχεία μέτρησες σε κάθε κουτί ;

Όνομα:

Ημερ.:

Πρόσθεση

Μέτρησε και γράψε τον αριθμό στο κουτί.

3 +

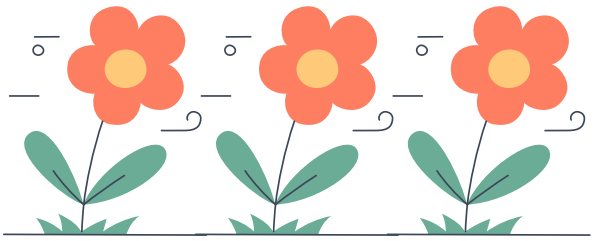

1 +

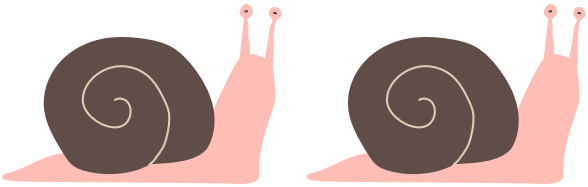

8 +

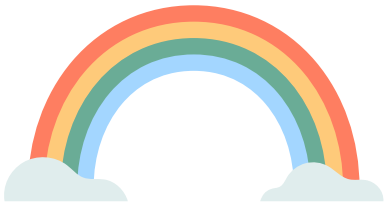

6 +

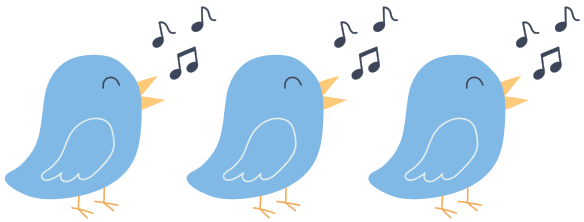

2 +

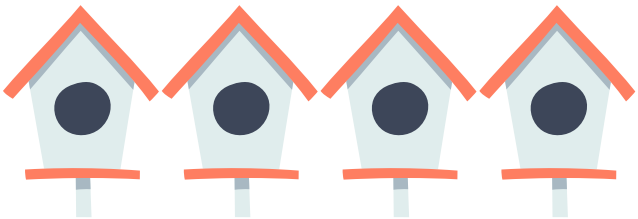

sotiroulazamba.com